רברסי רגיל

מצאו את המהלך שנותן לשחור את דרך לכבוש את הכי הרבה עיגולים לבנים. כמה עיגולים שחור מציג?

א.

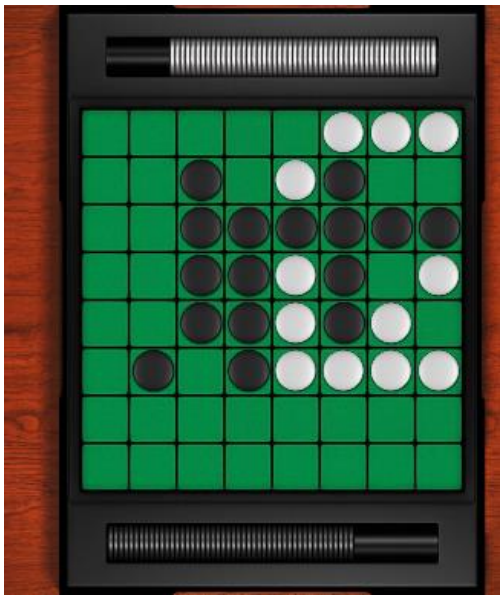

ב.

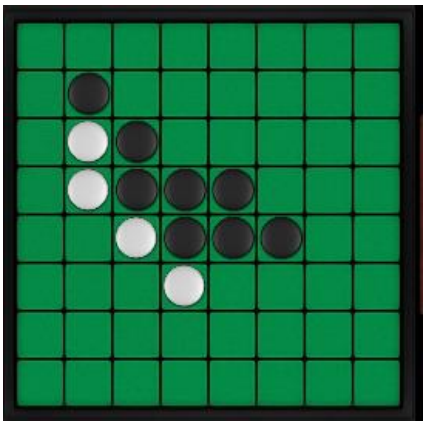

ג.

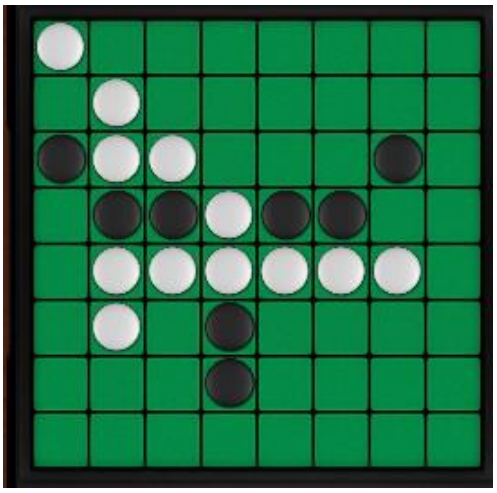

ד.

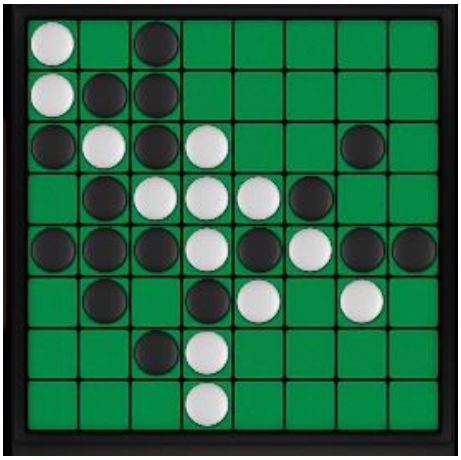

ה.

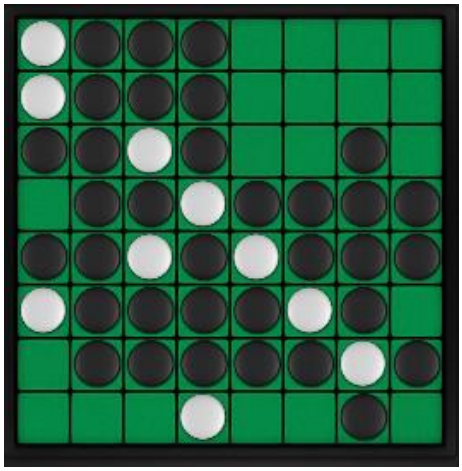