כמה עולים הפירות

תפוח = _____ , בננות = _____, שזיף = _____, דובדבנים = _____

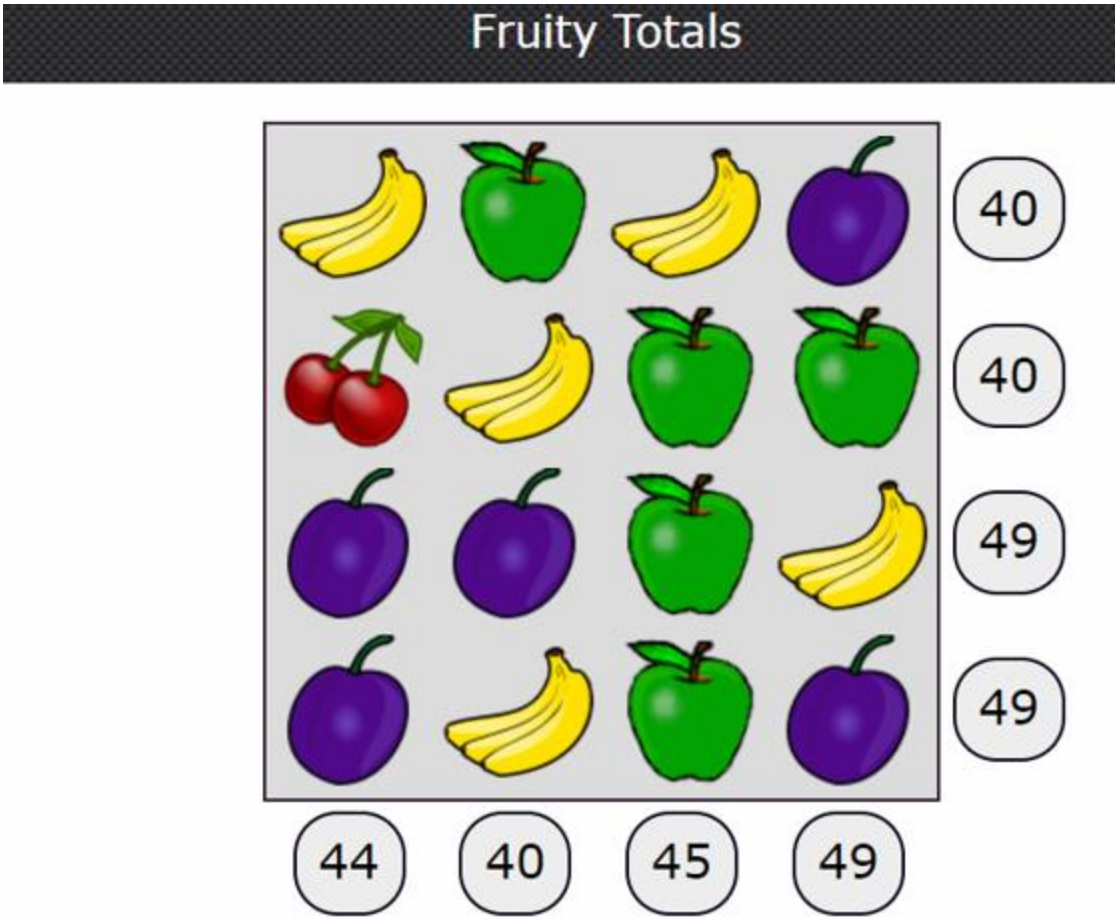